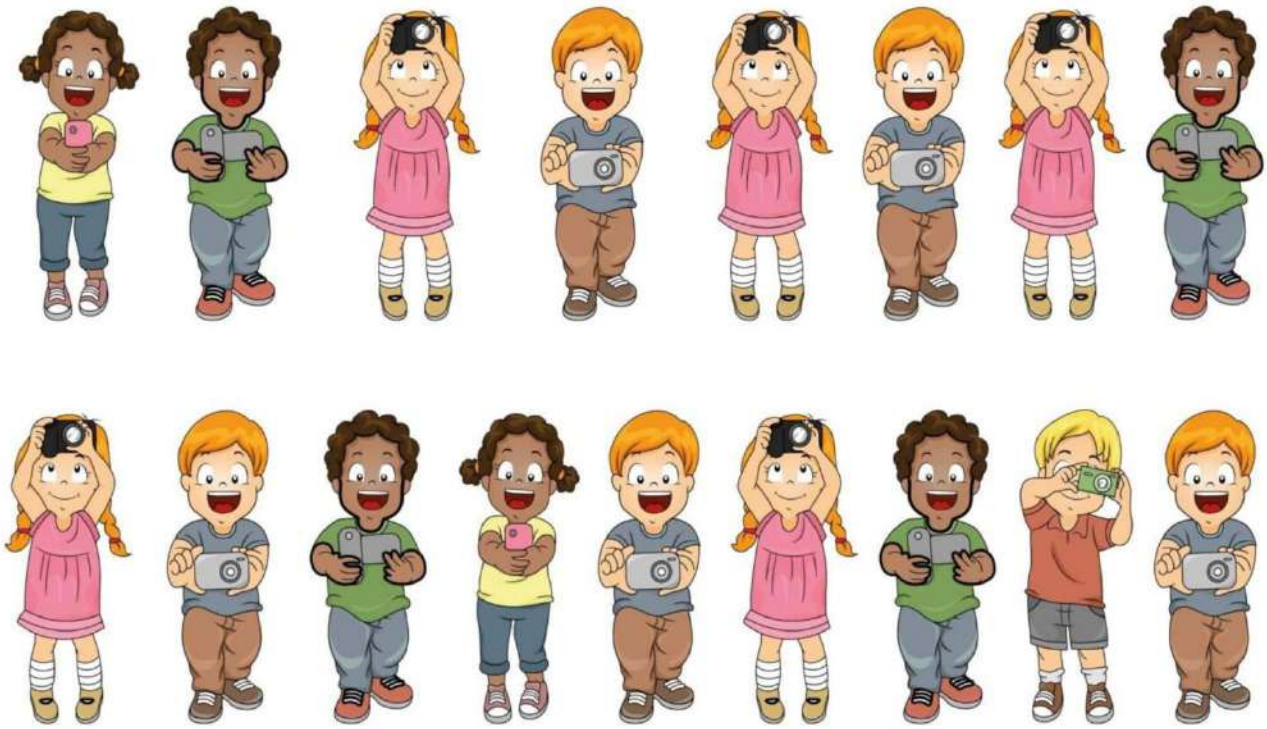

Посчитай всех маленьких фотографов

6					
5					
4					
3					
2					
1					
	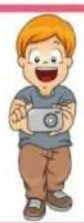	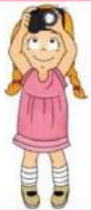	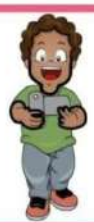	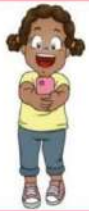	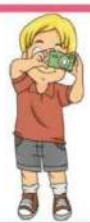

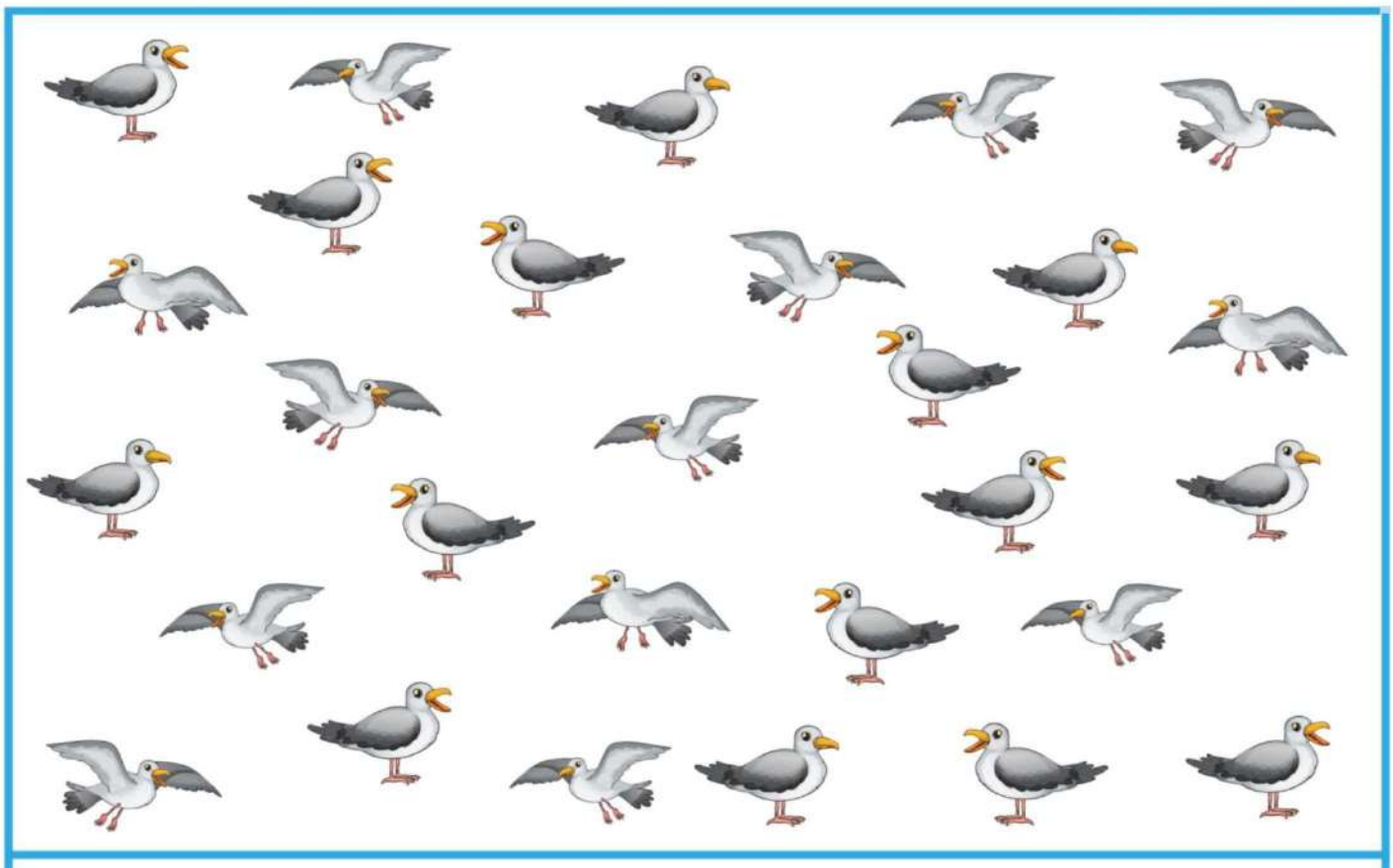

Посчитайте всех чаек

9							
8							
7							
6							
5							
4							
3							
2							
1							

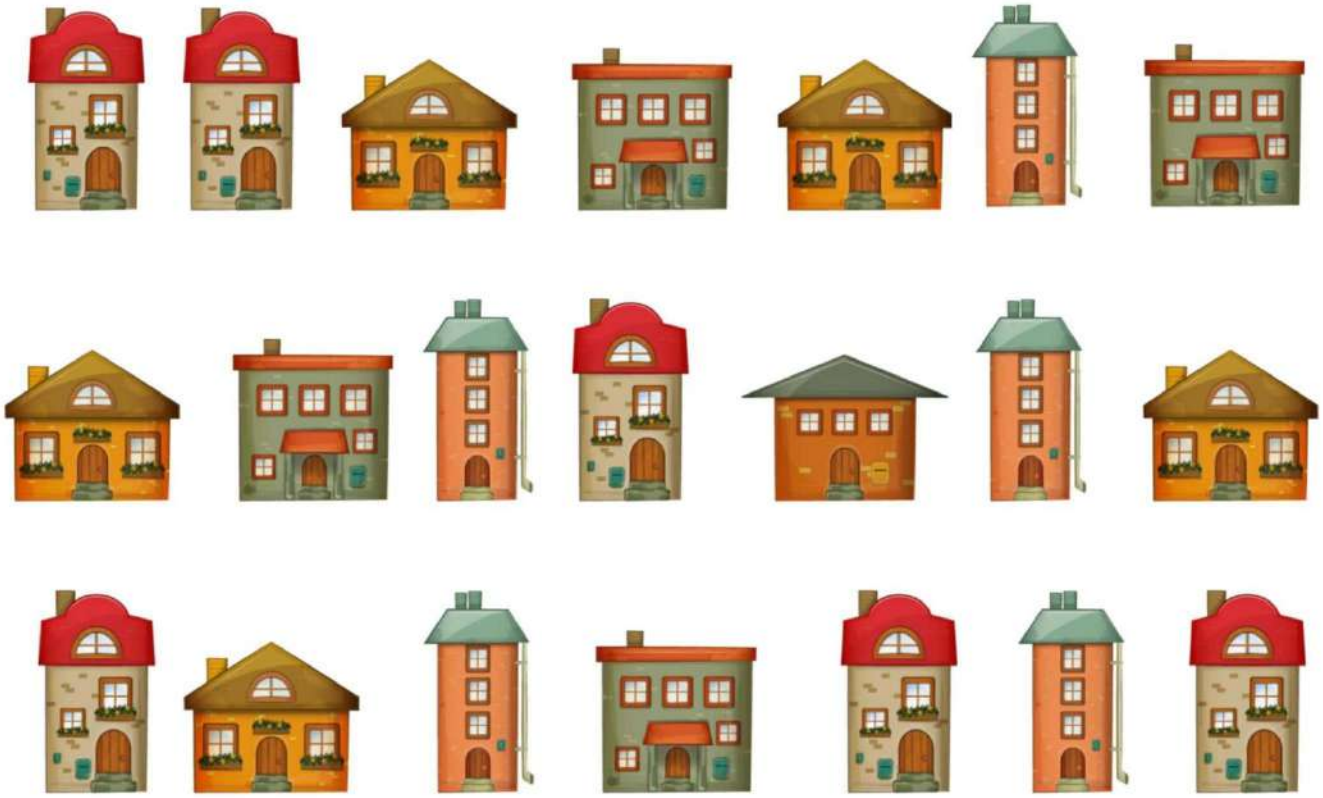

Посчитай домики

6					
5					
4					
3					
2					
1					
	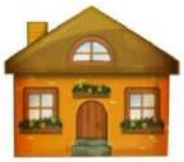	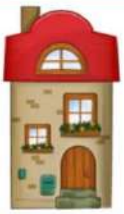	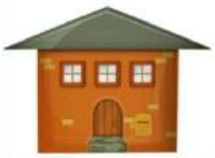	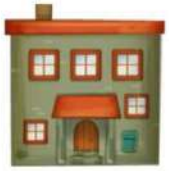	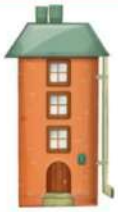

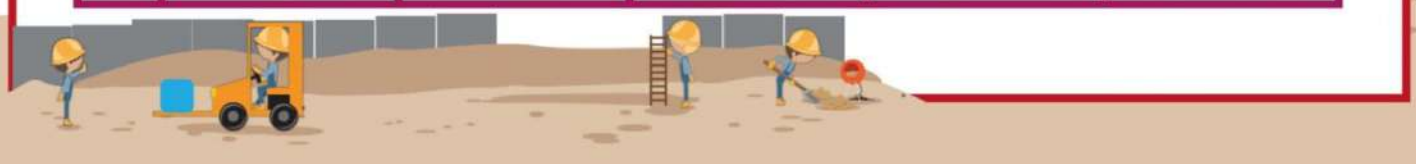